MATEMATIKA FELADATLAP

a 8. évfolyamosok számára

2022. január 22. 11:00 óra

Időtartam: 45 perc

NÉV:_____

SZÜLETÉSI ÉV: □□□□ HÓ: □□ NAP: □□

Fontos tudnivalók

Tollal dolgozz! Zsebszámológépet nem használhatsz!
A feladatokat tetszés szerinti sorrendben oldhatod meg.
Minden próbálkozást, mellékszámítást a feladatlapon végezz!
Mellékszámításokra az utolsó oldalt is használhatod.
Csak azokban a feladatokban kell indokolnod a megoldásokat, ahol azt külön kérjük. Indoklásaidat részletesen írd le annak érdekében, hogy azokat megfelelően tudjuk értékelni.
Ha megoldásod ellenőrzésekor észreveszed, hogy hibáztál, a végső választ egyértelműen jelöld meg, a hibásat húzd át!

Jó munkát kívánunk!

1. Határozd meg az **A**, **B**, **C** és **D** értékét!

a	
b	
c	
d	
e	

a) **A** = 36 : (5 · 4)

A = …….

b) **B** = 24 és 9 legkisebb közös többszöröse

B = …….

c) **C**-nek a kétharmada 32

C = …….

d–e) **D** = $\frac{2}{3} - \frac{2}{5}$

Írd le a számolás menetét is!

D = …….

2. Tedd igazzá az alábbi egyenlőségeket a hiányzó mérőszámok beírásával!

a	
b	
c	
d	

a) 15 000 g + 3 kg =…… kg

b) 1700 cm^3 +…… dm^3 = 4700 cm^3

c–d) 2,5 m – 130 mm = …… mm = …… cm

3. Az alábbi ábra tíz négyzetből áll. **<u>Öt négyzetbe</u>** kell X-et írnod. a

A számok azt jelzik, hogy hány, ezekkel a négyzetekkel szomszédos négyzetbe kell X-et írnod.

Két négyzet szomszédos, ha van közös oldaluk vagy csúcsuk.

A számokat tartalmazó négyzetbe nem kerülhet X.

			2
2			2

Egy ilyen lehetséges elrendezést mutat az alábbi ábra:

		X	2
X	X	X	
2		X	2

a) Keresd meg a megadott példától különböző összes lehetséges elrendezést!

Megoldásaidat a vastag vonallal körülvett részbe kell beírnod, mert csak ezt értékeljük. Lehet, hogy több üres ábrát adtunk, mint ahány megoldás van.

A példaként megadott ábrát már beírtuk. A bekeretezett rész alatti területen próbálkozhatsz, de az oda beírt megoldásokat NEM értékeljük!

Vigyázz! Ha a megoldásaid közé hibás elrendezést is beírsz, pontot vonunk le.

Megoldásaim:

		X	2
X	X	X	
2		X	2

			2
2			2

			2
2			2

			2
2			2

			2
2			2

			2
2			2

			2
2			2

			2
2			2

			2
2			2

			2
2			2

			2
2			2

			2
2			2

			2
2			2

a	
b	
c	
d	

4.

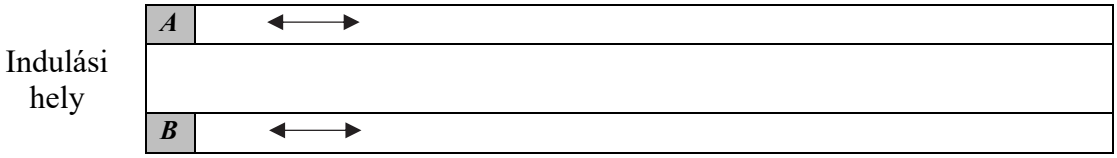

Egy vasútmodell két mozdonya (***A*** és ***B***) két, egymással párhuzamosan lerakott sínen mozgott előre és hátra.

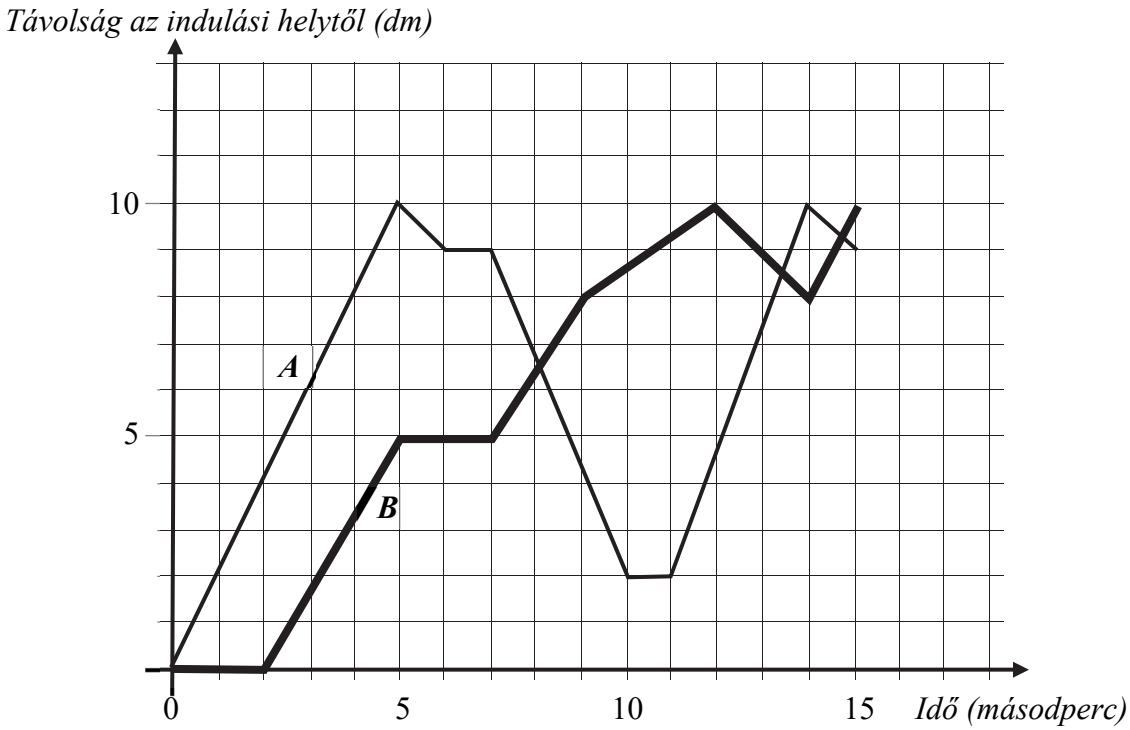

A két mozdony mozgását az alábbi grafikonon ábrázoltuk:

a) Hány alkalommal haladtak el egymás mellett a mozdonyok, ha az ***A*** mozdony elindulását nem tekintjük annak?

…….. alkalommal

b) Hány másodpercig állt a ***B*** mozdony az ábrázolt időszak alatt?

…….. másodpercig

c) Hány dm utat futott be összesen az ***A*** mozdony az ábrázolt időszak alatt?

…….. dm

d) Hány másodpercig ***közeledett*** az indulási ponthoz az ***A*** mozdony?

…….. másodpercig

a	
b	
c	
d	

5.

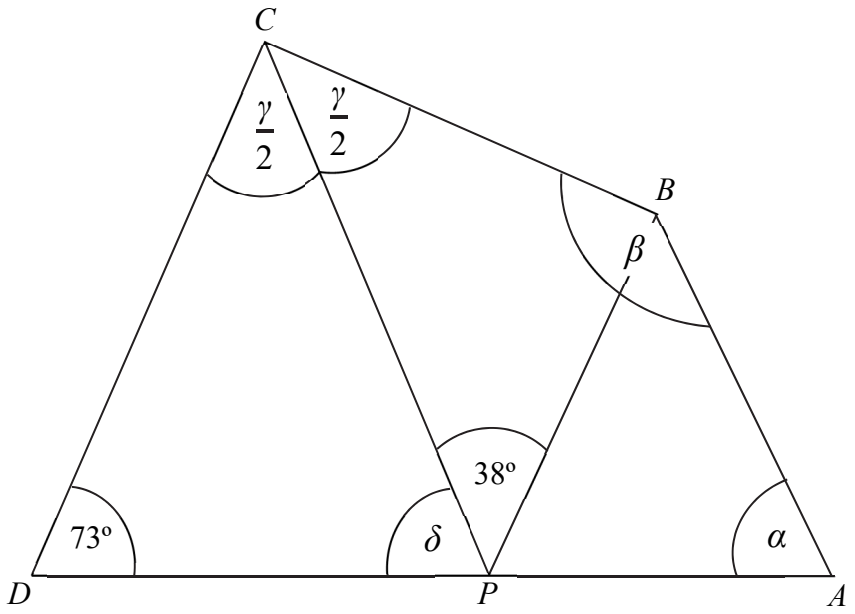

Az alábbi ábrán vázolt *ABCD* négyszög *AD* oldalán lévő P pont úgy helyezkedik el, hogy a *CP* szakasz felezi a *C* csúcsnál lévő szöget, valamint *CD* = *CP* és *PB* = *AB*.
Az ábrán megadtuk két szög nagyságát.
(Az ábra csak tájékoztató jellegű vázlat, nem pontos méretű.)

a) Mekkora a *CDP* háromszögben a *P* csúcsnál lévő δ szög nagysága?

δ =……

b) Mekkora az *ABP* háromszögben az *A* csúcsnál lévő α szög nagysága?

α =……

c) Mekkora az *ABCD* négyszögben a *C* csúcsnál lévő γ szög nagysága?

γ =……

d) Mekkora az *ABCD* négyszögben a *B* csúcsnál lévő β szög nagysága?

β =……

6. Tibi az első félévben összesen 15 érdemjegyet szerzett matematikából. Az érdemjegyek közül négy darab hármas volt, a többi négyes vagy ötös. Tibi 15 érdemjegyének átlaga 4,2 lett.

a) Hány ötöst kapott Tibi matematikából az első félévben?
Írd le a számolás menetét is!

a

Tibi ötöseinek száma: ……

a	
b	
c	
d	

7. Minden kérdés után karikázd be az egyetlen helyes válasz betűjelét!

a) Hány 0-ra végződik az $1\cdot2\cdot3\cdot4\cdot5\cdot6\cdot7\cdot8\cdot9\cdot10\cdot11\cdot12$ szorzat?

(A) 1 (B) 2 (C) 3 (D) 4

b) Melyik az a legnagyobb szám az alábbiak közül, amivel a 7428 osztható?

(A) 4 (B) 6 (C) 12 (D) 24

c) Hány százaléka az 50-nek a 75?

(A) 66%-a (B) 125%-a (C) 75%-a (D) 150%-a

d) Hány hegyesszöge lehet legfeljebb egy konvex négyszögnek?

(A) 1 (B) 2 (C) 3 (D) 4

8. Írd be a táblázatba a hiányzó számokat!

Írd le a számolás menetét is!

a	
b	
c	

	x	y	2x – 3y
a)	4	5	
b)	9		0
c)		– 6	8

9.

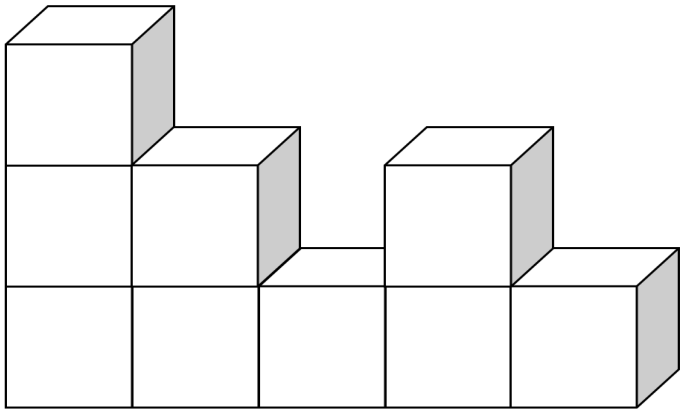

Kilenc darab egybevágó kockából ragasztottuk össze az ábrán látható testet.

Két szomszédos kocka egy-egy teljes lapjával van összeragasztva.

Minden kocka élhossza 3 cm.

(Az ábra csak tájékoztató jellegű vázlat, nem pontos méretű.)

a) Hány cm^2 az ábrán látható test felszíne?

Írd le a számolás menetét is!

Válasz: …….. cm^2

a

10. A városi labdarúgóklub toborzót rendezett, amelyre előzetesen kellett jelentkezni. Az előzetesen jelentkezők $\frac{1}{15}$ része nem jelent meg a toborzón. A megjelentek $\frac{5}{7}$ része teljesítette a fizikai felmérés követelményeit, a többiektől elbúcsúztak az edzők.

A fizikai felmérést eredményesen teljesítőknek labdás gyakorlatokat kellett végezniük, amelyeket 40%-uk teljesített hibátlanul, őket leigazolta a klub.

A városi labdarúgóklubnak 28 új igazolt játékosa lett.

a) Hányan jelentkeztek előzetesen a toborzóra?
Írd le a számolás menetét is!

a

Válasz: ……...